新北市立溪崑國民中學 114 學年度第二學期 學期成績補行評量 九年級 科技領域 試題題庫

【範圍：114 學年度　第一學期　九年級　科技領域】

(A) 1.下列哪一項是手機的作業系統？

(A)Android (B)Windows (C)Linux (D)macOS

(C) 2.下列哪一項 Python 程式碼，程式執行輸出的結果為 10？

(A)print((22/4)+2) (B)print((7%3)*5) (C)print((6//3)*5) (D)print((11%4)**2)

(B) 3.下列哪一項是無線基地臺的功能？

(A)溝通不同協定的網路　(B)以無線的方式連接多部電腦設備

(C)類比訊號與數位訊號的轉換　(D)為傳輸資料選擇最佳路徑

(D) 4.請問網域名稱中.edu 是下列哪種機構類別？

(A)軍事機關　(B)公司行號　(C)非營利組織　(D)教育機構

(C) 5.目前主記憶體的容量單位，下列哪一種最普遍？

(A)KB (B)MB (C)GB (D)EB

(D) 6.關於 Python 程式語言，下列哪一項敘述**錯誤**？

(A)它是一種文字式程式語言 (B)它是一種通用型程式語言 (C)它的語句易讀、易懂 (D)它的應用很局限

(A) 7.Python 中輸出資料的函式是？

(A)print() (B)output() (C)input() (D)range()

(B) 8.下列哪一種單元負責執行運算？

(A)輸入單元 (B)算術/邏輯單元 (C)控制單元 (D)記憶單元

(D) 9.任何一樣產品，要在市場中獲得肯定，請問以下哪一項因素最為重要？

(A)價格低廉甚至免費的話最好　(B)運用最新科技　(C)美觀精緻、高貴　(D)滿足使用者需求。

(A) 10.請問以下哪一種方式是可以最快速、最廣泛地蒐集使用者意見的呢？

(A)網路問卷　(B)電話訪問　(C)街頭採訪　(D)到府調查。

(B)11.若實作前就發現電源提供的電流量太大，直接接電的話會損毀電路上的電器，請問可以用下列哪一種方法處理呢？

(A)增加開關的數量　(B)在電路中串聯電阻器　(C)在電路中串聯電晶體　(D)減少電路上連接的電器。

(D) 12.老師上課時有說構成電路的基本要素包含電源、負載、開關、傳導體。附圖(一)的電路中，「電線」屬於哪一要素？

(A)電源　(B)負載　(C)開關　(D)傳導體。

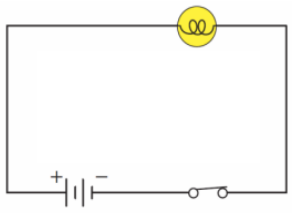

圖(一)

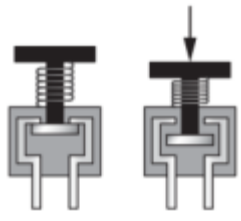

圖(二)

(C)13.有一開關之構造及工作情形如附圖(二)，此開關的名稱應該為何？

(A)船型開關　(B)滑動開關　(C)按壓開關　(D)微動開關。

(B) 14.下列電子元件與電路符號之配對，請問哪一項是正確的？

(A) 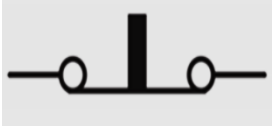

船型開關

(B) 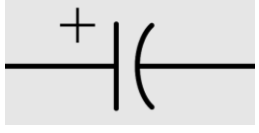

電解電容

(C) 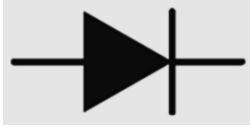

發光二極體

(D) 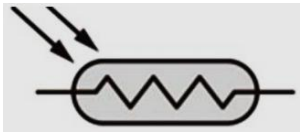

燈泡

(D) 15.請問以下幾種元素中，何者屬於半導體呢？

(A)氧　(B)鎵　(C)碘　(D)矽。